Verzerrungen

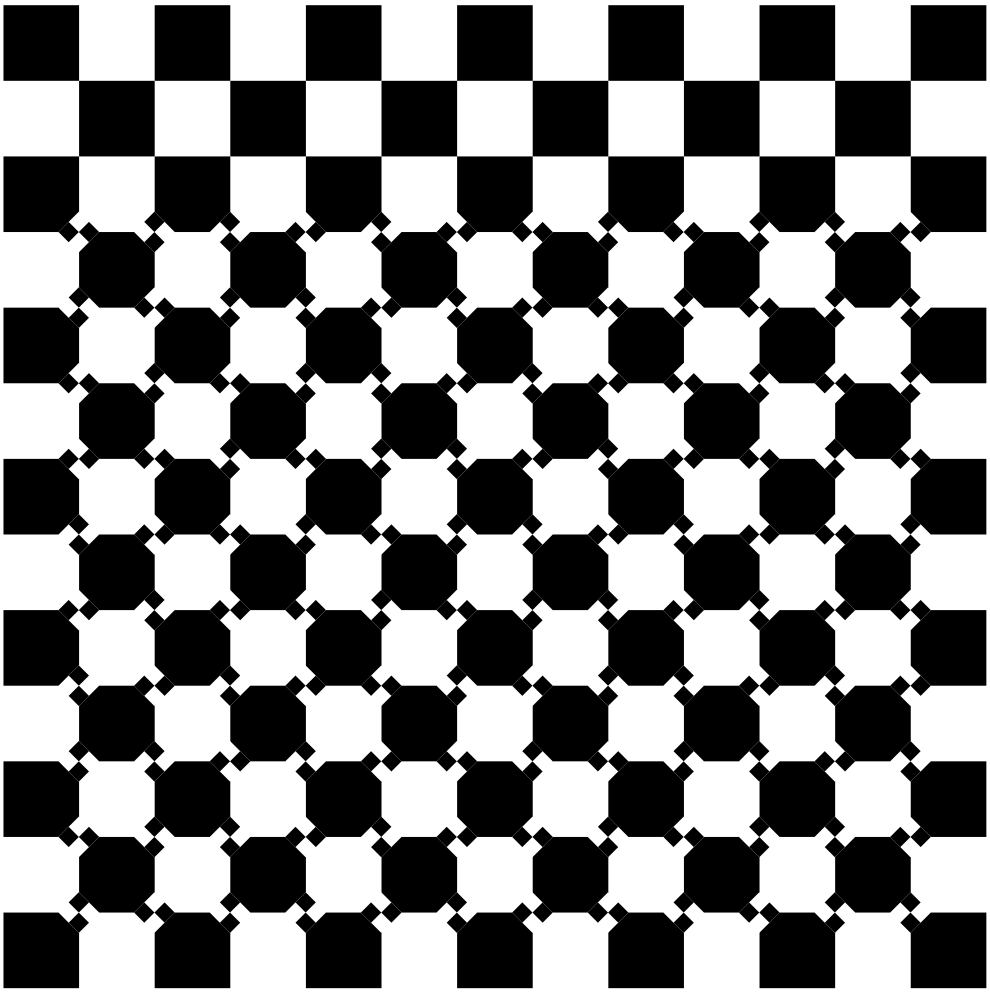

Kannst du die Krümmungen der Linien erkennen?
Überprüfe dies mit einem Lineal.

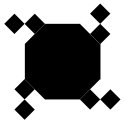

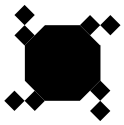

Beachte den Unterschied.

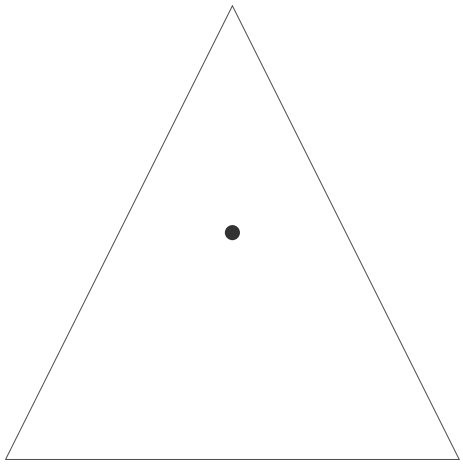

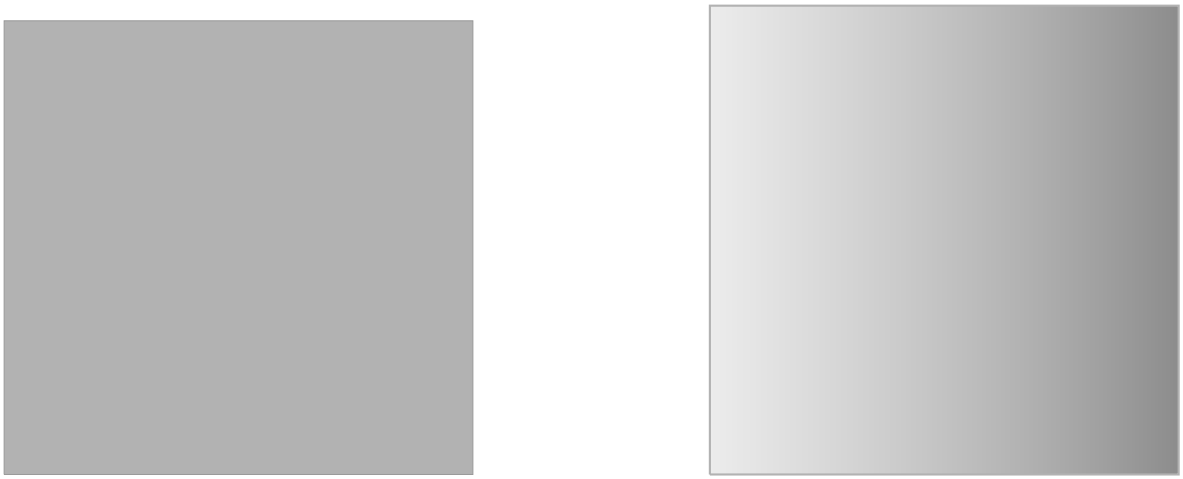

Das Dreieck hat eine Höhe von $6\,cm$.
Schätze die Höhe des Punkts.

Eines der beiden Vierecke ist ein Quadrat. Welches?